GM	STELLWERK-TRAINING		

Geometrie :

1.

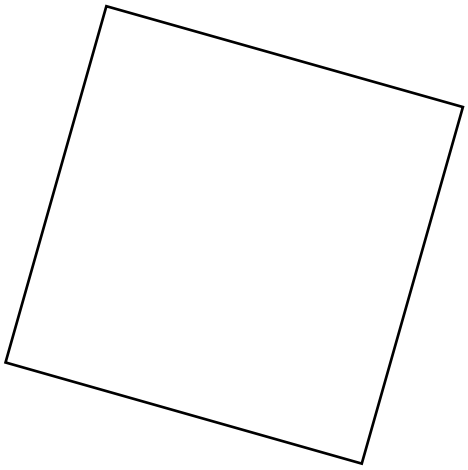

Beschrifte *die Figur vollständig.*

2. *Berechne den* ***Umfang*** *der Figur !*

3. *Berechne die* ***Fläche*** *der Figur !*

4. ***Konstruiere*** *eine ähnliche Figur !*

geg : s = 5,9 cm

ges :

| © 2012 www.allgemeinbildung.ch |

Geometrie : Quadrat

1.

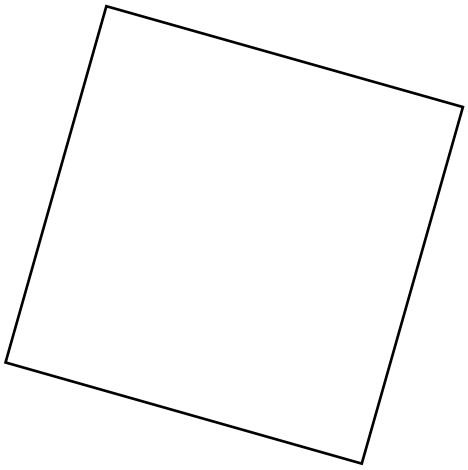

Beschrifte *die Figur vollständig.*

s = 4,9 cm

2. *Berechne den* ***Umfang*** *der Figur !*

U = 4 · s = a+b+c+d

19,6 cm

3. *Berechne die* ***Fläche*** *der Figur !*

A = s^2 = s · s

24,01 cm^2

4.

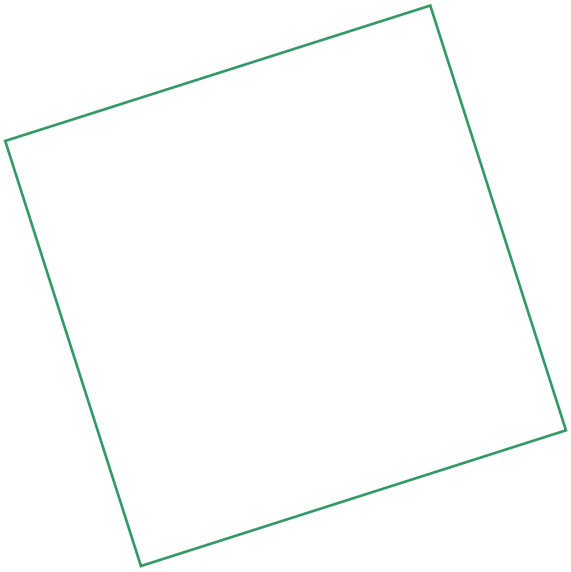

Konstruiere *eine ähnliche Figur !*

geg : s = 5,9 cm

ges : **Quadrat**

| © 2012 www.allgemeinbildung.ch |